משימת מיון קלפי מרובעים

1. כתבו את שמות ותכונות כל אחד מהמרובעים שלפניכם:

שם המרובע

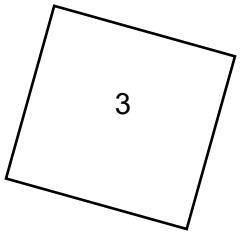

שם המרובע

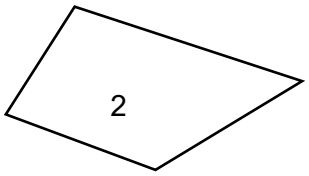

שם המרובע

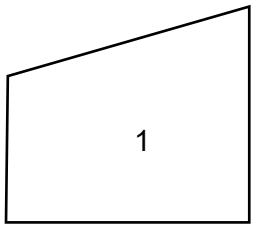

שם המרובע

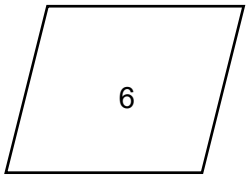

שם המרובע

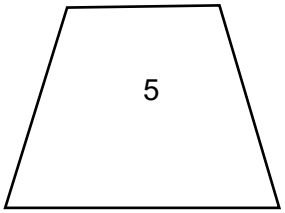

שם המרובע

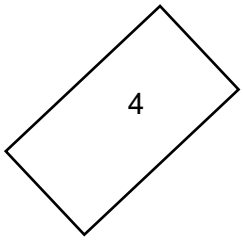

2. מיינו את המרובעים בטבלה. כתבו את מספר המרובעים שלהם תכונות משותפות.

מספרי המרובעים	תכונות משותפות